StBK Hessen Steuerberaterkammer	**Zwischenprüfung 2024** Dienstag, 5. März 2024	
Name des Prüflings (in Druckbuchstaben): Nachname, Vorname	Prüfungsfach: Arbeitszeit: Erreichbare Punktzahl:	**Steuerwesen** 75 Minuten 50 Punkte

Nicht vom Prüfling auszufüllen:		
Prüfer 1:	Punkte:	Unterschrift
Prüfer 2:	Punkte:	Unterschrift
ggf. Prüfer 3:	Punkte:	Unterschrift

Achten Sie bitte auf eine saubere und übersichtliche Darstellung der Lösungen sowie auf lesbare Schrift, denn auch die äußere Form der Arbeiten wird bewertet. Begründungen sind nur vorzunehmen, wenn diese ausdrücklich verlangt werden. Die Angabe von Paragraphen reicht zur Begründung nicht aus.

Die Lösungen sowie sämtliche Nebenrechnungen sind möglichst in den unterhalb der jeweiligen Aufgaben vorgesehenen Lösungsbereich zu schreiben. Soweit noch weitere Lösungsblätter gebraucht werden, stellt sie die Kammer zur Verfügung. Alle Lösungsblätter sind zusammen mit dem Aufgabensatz abzugeben.

Mit Bleistift geschriebene Lösungen werden nicht bewertet.

Abgabenordnung — Punkte:

1. Josef Abel erhält am 14.02.2024 seinen Einkommensteuerbescheid 2023 mit Poststempel 13.02.2024.

Er hat Fahrten zwischen Wohnung und erste Tätigkeitsstätte geltend gemacht, die vom Finanzamt mit 41 km (kürzeste Stecke) berücksichtigt worden sind. Auf dieser Strecke entstehen zu den Hauptverkehrszeiten regelmäßig Verkehrsstaus.
Zur Vermeidung dieser Verkehrsstaus nutzt Josef Abel aber grundsätzlich eine längere Strecke von 47 km, die er in seiner Einkommensteuer geltend gemacht hat.

a) Muss das Finanzamt die längere Wegstrecke anerkennen? (Antwort mit Begründung) — **3**

Punkte:

b) Erläutern Sie, bis wann Josef Abel gegen diesen Einkommensteuerbescheid Einspruch einlegen kann? (Antwort mit Begründung) **5**

	Februar 2024						
	Mo	Di	Mi	Do	Fr	Sa	**So**
5				1	2	3	**4**
6	5	6	7	8	9	10	**11**
7	12	13	14	15	16	17	**18**
8	19	20	21	22	23	24	**25**
9	26	27	28	29			

	März 2024						
	Mo	Di	Mi	Do	Fr	Sa	**So**
9					1	2	**3**
10	4	5	6	7	8	9	**10**
11	11	12	13	14	15	16	**17**
12	18	19	20	21	22	23	**24**
13	25	26	27	28	**29**	30	**31**

Umsatzsteuer

2. Der Schneidermeister Karl Mittermeier betreibt sein Unternehmen in Friedberg. Er unterliegt der Regelbesteuerung und gibt seine Umsatzsteuervoranmeldungen monatlich ab. Alle Rechnungen und Belege entsprechen den gesetzlichen Bestimmungen. Die Umsatzsteueridentifikationsnummern sind vorhanden.

a) Karl Mittermeier näht für einen Kunden einen Maßanzug. Am 29.02.2024 leistete der Kunde eine Anzahlung. Am 18.03.2024 ist der Anzug fertig und wird dem Kunden mit der Rechnung zugestellt. Der Kunde überweist die Restzahlung am 01.04.2024.

Wann entsteht die Umsatzsteuer? (Antwort mit Begründung) **4**

Punkte:

b) Karl Mittermeier verkauft eine seiner Nähmaschinen an eine Änderungsschneiderei in Straßburg (Frankreich). Die Nähmaschine wird vom Käufer in Friedberg abgeholt.

Bestimmen Sie die Art, den Ort und die Umsatzsteuerpflicht der Leistung. (Antwort mit Begründung) **5**

c) Am 28.02.2024 werden Karl Mittermeier Stoffe von einem französischen Stoffgroßhändler aus Paris geliefert. Der Rechnungsbetrag in der Rechnung vom 02.04.2024 lautet über 3.980,— €.

Nennen Sie die Art des Umsatzes und erläutern Sie, wann die Umsatzsteuer entsteht. (Antwort mit Begründung) Beträge sind nicht anzugeben. **3**

d) Karl Mittermeier erhält am 12.03.2024 eine Rechnung von seinem Steuerberater für die Einkommensteuererklärung 2022 von 980,— € und für die Umsatzsteuererklärung 2022 von 560,— € jeweils zuzüglich Umsatzsteuer. Am 05.04.2024 zahlt er diese Rechnung.

Erläutern Sie, ob Karl Mittermeier berechtigt ist die ausgewiesene Vorsteuer geltend zu machen. (Antwort mit Begründung) Beträge sind nicht anzugeben. **4**

Punkte:

Einkommensteuer

3. Kurt Hofmann, geboren am 07.11.1976, wird mit seiner Frau Inge, geboren am 29.05.1973, zusammen veranlagt. Die Eheleute wohnen in Alsfeld und machen für ihre Steuererklärung 2023 folgende Angaben:

– Kurt Hofmann betreibt eine Wohnwagenvermietung mit Reparaturwerkstatt. Der Gewinn für das Wirtschaftsjahr vom 01.04.2022 bis 31.03.2023 beträgt 30.100,— €. Der Gewinn für das Wirtschaftsjahr 01.04.2023 bis 31.03.2024 beträgt 34.890,— € .

– Inge Hofmann arbeitet als Altenpflegerin. Ihr monatliches Gehalt beträgt 2.150,— € und wird auf ihr Konto überwiesen.
Vom 01.04.2023 bis 30.06.2023 hat Inge Hofmann 2.895,— € Krankengeld erhalten. Inge Hofmann fährt an 162 Arbeitstagen mit ihrem PKW zu der 35 km entfernten Arbeitsstelle. In 2023 zahlt sie 120,— € an die Gewerkschaft für Altenpfleger:innen.

– Kurt und Inge Hofmann betreiben eine Landwirtschaft. Der Gewinn 01.07.2022 bis 30.06.2023 beträgt 10.220,— €. Vom 01.07.2023 bis 30.06.2024 fällt ein Verlust von 6.820,— € an.

– Inge Hofmann ist Eigentümerin eines Zweifamilienhauses. Die Eheleute bewohnen das Obergeschoss. Beide Wohnungen sind gleich groß.
Das Erdgeschoss ist für 480,— € monatlich an den Sohn der Eheleute vermietet.
Die ortsübliche Miete beträgt 1.200,— € monatlich.
Die Aufwendungen für das Zweifamilienhaus betragen insgesamt 8.680,— €.

– Kurt Hofmann ist nebenberuflich als Übungsleiter bei einem gemeinnützigen Fußballverein tätig. Hierfür erhält er in 2023 eine Vergütung von 4.000,— €.

a) Ermitteln Sie systematisch geordnet den Gesamtbetrag der Einkünfte 2023 der Eheleute Hofmann. **14**

Punkte:

Punkte:

b) Erläutern Sie die steuerliche Behandlung des Krankengeldes (keine Berechnung erforderlich). **2**

4. Der Hautarzt Rolf Stark, geboren am 10.05.1958, hat seinen Wohnsitz in Langen.

Für seine Einkommensteuererklärung 2023 macht er folgende Angaben:

– Er ist mit 30 % an einer Gemeinschaftspraxis beteiligt. Der Gewinn 2022 der Gemeinschaftspraxis beträgt 361.500 € und wird ihm anteilig am 17.01.2023 gutgeschrieben. Der Gewinn der Gemeinschaftspraxis 2023 beträgt 385.500,— € und wird ihm anteilig am 15.01.2024 gutgeschrieben.

– Auf Grund seiner Beteiligung an der Windpark KG hat er in 2023 einen Verlust von 111.150,— € erlitten.

– In 2023 hat er sein Wohnmobil einmalig für 7.000,— € vermietet. Die Kosten für den Zeitraum der Vermietung betragen 2.000,— €.

– Rolf Stark erhält aus seiner berufsständischen Versorgung seit 01.05.2022 monatlich 3.200,— €.

Ermitteln Sie systematisch geordnet den Gesamtbetrag der Einkünfte 2023 von Rolf Stark. **10**

Punkte:

Punkte:

StBK Hessen Steuerberaterkammer	**Zwischenprüfung 2024** Dienstag, 5. März 2024	
Name des Prüflings (in Druckbuchstaben): Nachname, Vorname	Prüfungsfach: Arbeitszeit: Erreichbare Punktzahl:	**Rechnungswesen** 60 Minuten 50 Punkte

Nicht vom Prüfling auszufüllen:		
Prüfer 1:	Punkte:	Unterschrift
Prüfer 2:	Punkte:	Unterschrift
ggf. Prüfer 3:	Punkte:	Unterschrift

Achten Sie bitte auf eine saubere und übersichtliche Darstellung der Lösungen sowie auf lesbare Schrift, denn auch die äußere Form der Arbeiten wird bewertet. Begründungen sind nur vorzunehmen, wenn diese ausdrücklich verlangt werden. Die Angabe von Paragraphen reicht zur Begründung nicht aus.

Die Lösungen sowie sämtliche Nebenrechnungen sind möglichst in den unterhalb der jeweiligen Aufgaben vorgesehenen Lösungsbereich zu schreiben. Soweit noch weitere Lösungsblätter gebraucht werden, stellt sie die Kammer zur Verfügung. Alle Lösungsblätter sind zusammen mit dem Aufgabensatz abzugeben.

Mit Bleistift geschriebene Lösungen werden nicht bewertet.

Teil I

Punkte:

Kristin Störk (e.Kfr.) betreibt in Frankfurt ein Juweliergeschäft. Sie ermittelt ihren Gewinn nach § 5 EStG und unterliegt mit ihren Umsätzen der Regelbesteuerung. Das Wirtschaftsjahr entspricht dem Kalenderjahr. § 7g EStG ist nicht anzuwenden. Die Rechnungen und Belege entsprechen den gesetzlichen Vorschriften. USt-ID-Nummern liegen vor.

Die folgenden Sachverhalte sind für 2023 noch zu berücksichtigen. Dabei ist unter Beachtung der steuerlichen Vorschriften auf den niedrigstmöglichen Gewinn abzustellen.

1. a) Am 03.12.2023 erhält Kristin Störk von der Schmuck-GmbH eine Rechnung über die Lieferung von Armbanduhren:

20 Uhren	5.400,— €
Zzgl. 19% USt	1.026,— €
Rechnungsbetrag	6.426,— €

Buchen Sie zum 03.12.2023. **2**

Punkte:

b) Die Fracht für diese Sendung beträgt 95,20 € einschließlich 19% Umsatzsteuer. Kristin Störk bezahlt die Rechnung am 04.12.2023 bar.

Buchen Sie zum 04.12.2023. **2**

c) Wegen einer Mängelrüge erteilt die Schmuck GmbH Kristin Störk am 10.12.2023 eine Gutschrift über brutto 321,30 €. Den Differenzbetrag überweist Kristin Störk noch am selben Tag.

Buchen Sie zum 10.12.2023. **3**

2. a) Aus Sicherheitsgründen schafft Kristin Störk am 20.07.2023 für ihr Geschäft eine Überwachungsanlage für 10.200,— € netto gegen Rechnung an. Am 03.08.2023 wird die Anlage durch den Verkäufer erfolgreich montiert und die Montagekosten gleichzeitig mit 480,76 € brutto in Rechnung gestellt.

Buchen Sie zum 20.07.2023 und zum 03.08.2023 **4**

Punkte:

b) Am 10.08.2023 bezahlt Kristin Störk beide Rechnungen unter Abzug von 2% Skonto durch Banküberweisung.

Berechnen und buchen Sie zum 10.08.2023. **5**

Punkte:

c) Die Überwachungsanlage hat eine Nutzungsdauer von 11 Jahren.
Berechnen und buchen Sie zum 31.12.2023. **5**

Punkte:

3. Buchen Sie das folgende Gehaltsjournal nach der Bruttolohnmethode. **7**

Gehalts-Journal November 2023	
Bruttogehälter	4.347,— €
Arbeitsgeberzuschuss VWL	40,— €
Lohnsteuer	695,98 €
Kirchensteuer	62,60 €
Sozialversicherung Arbeitnehmeranteil	902,62 €
Sozialversicherung Arbeitgeberanteil	887,27 €
Einbehaltung VWL	80,— €
Umlage	129,85 €

Punkte:

4. a) Am 05.07.2023 verkauft Kristin Störk gegen Barzahlung eine Kette für 450,— € brutto.

Buchen Sie zum 05.07.2023. **2**

b) Am 06.07.2023 reklamiert der Kunde einen leichten Mangel, so dass man sich auf eine Kaufpreisminderung in Höhe von 30,— € brutto einigt. Diese wird bar ausgezahlt.

Buchen Sie zum 06.07.2023. **2**

5. Zum Geburtstag ihrer Tochter entnimmt Kristin Störk am 01.02.2023 einen Ring, der mit einem Betrag von 300,— € im Wareneingang erfasst wurde. Seit diesem Zeitpunkt sind die Einkaufspreise um 10 % gefallen. Der Ladenpreis beträgt 400,— €.

Buchen Sie zum 01.02.2023. **4**

Punkte:

Teil II

Die Outdoorkitchen OHG aus Bruchköbel möchte von Ihnen wissen, bis wann sie die folgenden Unterlagen aufbewahren muss (Antwort mit Begründung):

1. Bilanz 2022, erstellt im Mai 2023 **3**

Punkte:

2. Geschäftsbriefe aus 2023 **3**

Teil III

1. Die Wheel-Fahrradteile GmbH aus Bad Vilbel legt Ihnen für das Wirtschaftsjahr 2023 folgende Zahlen vor:

– Warenbestand 31.12.2023	84.790,— €
– Warenbestand 31.12.2022	102.456,— €
– Wareneingang	140.980,— €
– Erhaltene Skonti	2.588,— €
– Erlöse	430.600,— €

Ermitteln Sie
– Wareneinsatz und
– Rohgewinn
für das Wirtschaftsjahr 2023. **4**

Punkte:

Punkte:

2. Der Einzelunternehmer Moritz Shahin aus Hanau legt Ihnen für 2023 die folgenden Zahlen vor:

Eigenkapital 31.12.2022	– 5.400,— €
Privatentnahmen 2023	20.400,— €
Privateinlagen 2023	37.600,— €
Aktiva 31.12.2023	250.000,— €
Schulden 31.12.2023	230.000,— €

Berechnen Sie den Gewinn bzw. Verlust des Unternehmers für 2023. **4**

StBK Hessen Steuerberaterkammer	**Zwischenprüfung 2024** Dienstag, 5. März 2024
Name des Prüflings (in Druckbuchstaben): Nachname, Vorname	Prüfungsfach: **Wirtschafts- und Sozialkunde** Arbeitszeit: 45 Minuten Erreichbare Punktzahl: 50 Punkte

Nicht vom Prüfling auszufüllen:		
Prüfer 1:	Punkte:	Unterschrift
Prüfer 2:	Punkte:	Unterschrift
ggf. Prüfer 3:	Punkte:	Unterschrift

Achten Sie bitte auf eine saubere und übersichtliche Darstellung der Lösungen sowie auf lesbare Schrift, denn auch die äußere Form der Arbeiten wird bewertet. Begründungen sind nur vorzunehmen, wenn diese ausdrücklich verlangt werden. Die Angabe von Paragraphen reicht zur Begründung nicht aus.

Die Lösungen sowie sämtliche Nebenrechnungen sind möglichst in den unterhalb der jeweiligen Aufgaben vorgesehenen Lösungsbereich zu schreiben. Soweit noch weitere Lösungsblätter gebraucht werden, stellt sie die Kammer zur Verfügung. Alle Lösungsblätter sind zusammen mit dem Aufgabensatz abzugeben.

Mit Bleistift geschriebene Lösungen werden nicht bewertet.

Arbeits- und Sozialrecht

Punkte:

1. Julia Lange möchte neben ihrer Tätigkeit als Steuerfachangestellte eine Nebenbeschäftigung auf Minijob-Basis in einem Lohnsteuerhilfeverein beginnen. Dort möchte sie mehr Praxiserfahrung mit einfachen Einkommensteuererklärungen sammeln.

a) Ermitteln Sie nachvollziehbar, wie viele Stunden Julia Lange monatlich im Minijob arbeiten könnte, ohne die Verdienstgrenze des Minijobs zu überschreiten? (Gehen Sie hierfür von der Zahlung des Mindestlohns in Höhe von 12,41 € aus.) **3**

Punkte:

b) Ist ein Minijob sozialversicherungspflichtig? (Antwort mit Begründung) **4**

c) Darf Julia Lange einen solchen Minijob auch ohne Zustimmung ihres Arbeitgebers aufnehmen? (Antwort mit Begründung) **3**

2. Die Rentenversicherung ist vom sogenannten „demografischen Wandel“ betroffen.

a) Erklären Sie den Begriff „demografischer Wandel“ und erläutern Sie, weshalb dieser für das Rentenversicherungssystem zu Problemen führt. **6**

Punkte:

In den vergangenen Jahren sind deutlich mehr junge Menschen in Deutschland eingewandert als ausgewandert.

b) Erläutern Sie, inwiefern der Zuzug zur Lösung der Probleme des demografischen Wandels beitragen kann. **2**

Punkte:

Schuld- und Sachenrecht

3. Ömer Yilmaz benötigt dringend ein neues Auto, um weiterhin zu seiner Arbeitsstelle zu kommen. Er nimmt für den Kauf eines Gebrauchtwagens ein Darlehn über 10 Jahre bei Gustav Gutsherr auf. Gustav Gutsherr, dem klar ist, dass Ömer Yilmaz das Geld unbedingt benötigt, verlangt für das Darlehn 8 % Zinsen pro Monat und verweist auf die deutlich gestiegenen Marktzinsen.
Nach 3 Monaten möchte Ömer Yilmaz den Vertrag kündigen, da ihm dieser zu teuer ist.

a) Ist der Darlehnsvertag wirksam zustande gekommen? (Antwort mit Begründung) **4**

b) Besteht für Ömer Yilmaz eine Möglichkeit, die bereits bezahlten Zinsen zurückzufordern? (Antwort mit Begründung) **3**

Der Gebrauchtwagen, den Ömer Yilmaz bei Gebrauchtwagenhändler Walter Windig e.K. gekauft hatte, erleidet nach 8 Monaten einen Motorschaden. Walter Windig weigert sich das Auto zu reparieren. Er verweist darauf, dass für gebrauchte Gegenstände generell keine Gewährleistung übernommen werden könne und Ömer Yilmaz ohnehin beweisen müsse, dass der Mangel bereits zum Zeitpunkt des Verkaufs bestanden habe.

c) Erläutern Sie, ob der Gebrauchtwagenhändler mit seinen Aussagen Recht hat. **4**

Punkte:

4. Der 14jährige Pascal Bernard kauft in einem Fahrradhandel ein neues E-Bike für 1.800,— €, da er gerne schneller in die Schule fahren möchte. Er zahlt 1.000,— € aus seinen Ersparnissen und verspricht dem Fahrradhändler, den Rest monatlich von seinem Taschengeld zu bezahlen. Die Eltern sind gegen die Anschaffung und bringen das E-Bike sofort zum Fahrradhändler zurück. Der Fahrradhändler weigert sich das Geld zu erstatten, da er das gebrauchte E-Bike nun nicht mehr weiterverkaufen könne.

Erläutern Sie, ob die Eltern das Geld zurückverlangen können. **5**

Punkte:

Handelsrecht

5. Helene Johansson eröffnet am 01.03.2023 einen Vertrieb für Solarmodule und Batteriespeicher. Sie hat 20 Mitarbeiter und im ersten Kalenderjahr einen Umsatz in Höhe von 8 Millionen Euro, der ausschließlich im Rhein-Main-Gebiet erwirtschaftet wurde. Auf Empfehlung ihres Steuerberaters beantragt sie am 20.12.2023 die Eintragung ins Handelsregister. Diese erfolgt am 30.01.2024.

a) Zu welchem Zeitpunkt wird Helene Johansson Kauffrau und welche Wirkung hat die Handelsregistereintragung? (Antwort mit Begründung) **4**

Am 29.02.2024 erteilt Helene Johansson ihrer zuverlässigen Mitarbeiterin Jelena Kovalenko die allgemeine Handlungsvollmacht.

b) Ist hierfür die Eintragung im Handelsregister erforderlich? **2**

c) Nennen Sie jeweils eine Art der kaufmännischen Vollmacht, die dem Bevollmächtigten

- **<u>mehr</u> rechtliche Handlungsmöglichkeiten als die allgemeine Handlungsvollmacht ermöglicht,**
- **<u>weniger</u> rechtliche Handlungsmöglichkeiten als die allgemeine Handlungsvollmacht ermöglicht.** **2**

Punkte:

Helene Johansson überlegt, ihr Unternehmen umzufirmieren. Die bisherigen Vorschläge lauten:

(1) Internationaler Sonnen- und Energie-Vertrieb e.K.
(2) Siemens Qualitätshandel e.K.
(3) Helene Johansson Sonnen-Vertrieb
(4) Sonnenschein e.K.

d) Erläutern Sie zu jedem Vorschlag, ob die Firmierung unter der neuen Bezeichnung möglich wäre. **8**

Punkte: